کد کنترل

524

C

524C

آزمون ورودی دوره‌های کارشناسی‌ارشد ناپیوسته ـ سال ۱۴۰۴

«علم و تحقیق، کلید پیشرفت کشور است.»
مقام معظم رهبری

صبح جمعه
۱۴۰۳/۱۲/۰۳

جمهوری اسلامی ایران
وزارت علوم، تحقیقات و فنّاوری
سازمان سنجش آموزش کشور

مهندسی مکانیک بیوسیستم (کد ۱۳۱۹)

تعداد سؤال: ۱۴۰ سؤال — مدت‌زمان پاسخگویی: ۱۵۰ دقیقه

عنوان مواد امتحانی، تعداد و شماره سؤال‌ها

ردیف	مواد امتحانی	تعداد سؤال	از شماره	تا شماره
۱	زبان عمومی و تخصصی (انگلیسی)	۲۵	۱	۲۵
۲	ریاضیات	۲۰	۲۶	۴۵
۳	استاتیک، دینامیک و مقاومت مصالح	۲۵	۴۶	۷۰
۴	طراحی اجزای ماشین و طراحی ماشین‌های کشاورزی	۲۵	۷۱	۹۵
۵	مکانیک سیالات و ترمودینامیک	۲۵	۹۶	۱۲۰
۶	ابزار اندازه‌گیری	۲۰	۱۲۱	۱۴۰

استفاده از ماشین‌حساب مجاز نیست.

این آزمون نمره منفی دارد.

حق چاپ، تکثیر و انتشار سؤالات به هر روش (الکترونیکی و...) پس از برگزاری آزمون، برای تمامی اشخاص حقیقی و حقوقی تنها با مجوز این سازمان مجاز می‌باشد و با متخلفین برابر مقررات رفتار می‌شود.

* داوطلب گرامی، عدم درج مشخصات و امضا در مندرجات کادر زیر، به‌منزله عدم حضور شما در جلسه آزمون است.

اینجانب ..... با شماره داوطلبی ..... با آگاهی کامل، یکسان‌بودن شماره صندلی خود با شماره داوطلبی مندرج در بالای کارت ورود به جلسه، بالای پاسخ‌نامه و دفترچه سؤالات، نوع و کدکنترل درج‌شده بر روی جلد دفترچه سؤالات و پایین پاسخ‌نامه‌ام را تأیید می‌نمایم.

امضا:

زبان عمومی و تخصصی (انگلیسی):

PART A: Vocabulary

***Directions**: Choose the word or phrase (1), (2), (3), or (4) that best completes each sentence. Then mark the answer on your answer sheet.*

1- My mother was a very strong, …….. woman who was a real adventurer in love with the arts and sports.
1) consecutive 2) independent
3) enforced 4) subsequent

2- The weakened ozone ……., which is vital to protecting life on Earth, is on track to be restored to full strength within decades.
1) layer 2) level
3) brim 4) ingredient

3- Reading about the extensive food directives some parents leave for their babysitters, I was wondering if these lists are meant to ease …… feeling for leaving the children in someone else's care.
1) an affectionate 2) a misguided
3) an undisturbed 4) a guilty

4- He is struck deaf by disease at an early age, but in rigorous and refreshingly unsentimental fashion, he learns to overcome his …….. so that he can keep alive the dream of becoming a physician like his father.
1) ambition 2) incompatibility
3) handicap 4) roughness

5- With cloak and suit manufacturers beginning to …….. their needs for the fall season, trading in the wool goods market showed signs of improvement this week.
1) anticipate 2) nullify
3) revile 4) compliment

6- Sculptors leave highly …… footprints in the sand of time, and millions of people who never heard the name of Augustus Saint-Gaudens are well-acquainted with his two statues of Lincoln.
1) insipid 2) sinister
3) conspicuous 4) reclusive

7- To avoid liability, officers were told that they need to …….. closely to established department rules and demonstrate that probable cause for an arrest or the issuance of a summons existed.
1) recapitulate 2) confide
3) hinder 4) adhere

PART B: Cloze Test

***Directions**: Read the following passage and decide which choice (1), (2), (3), or (4) best fits each space. Then mark the correct choice on your answer sheet.*

The first organized international competition involving winter sports ……..(8) just five years after the birth of the modern Olympics in 1896. Known as the Nordic Games, this competition included athletes predominantly from countries such as Norway and Sweden. It was held eight times between 1901 and 1926, ……..(9) all but one time. Figure skating was included in the Olympics for the first time in the 1908 Summer Games in London, ……..(10) the skating competition was not actually held until October, some three months after the other events were over.

8- 1) was introducing 2) was introduced
3) introduced 4) has been introducing

9- 1) with Stockholm hosting 2) and Stockholm hosting
3) that Stockholm hosted 4) Stockholm hosted

10- 1) despite 2) although
3) otherwise 4) notwithstanding

PART C: Reading Comprehension

***Directions**: Read the following three passages and answer the questions by choosing the best choice (1), (2), (3), or (4). Then mark the correct choice on your answer sheet.*

PASSAGE 1:

Agricultural machinery design focuses on creating tools and equipment to enhance agricultural productivity and sustainability. Its process involves a comprehensive understanding of both mechanical principles and agricultural practices, ensuring that machines are not only efficient but also tailored to meet the specific needs of various crops and farming methods. One of the primary objectives in agricultural machinery design is to optimize performance while minimizing environmental impact. This necessitates the integration of advanced technologies such as automation, precision agriculture, and data analytics. The process begins with identifying the specific requirements of the agricultural tasks at hand. This includes understanding the physical characteristics of crops, soil conditions, and local climatic factors.

Moreover, the application of simulation technology has become increasingly important in agricultural machinery design. Through computer-aided design (CAD) and finite element analysis (FEA), engineers can simulate machine performance under various conditions before physical prototypes are built. This approach not only saves time and resources but also allows for iterative testing and refinement of designs based on simulated outcomes. As a result, potential issues can be identified early in the development process, leading to more robust and reliable machinery.

Another significant aspect of agricultural machinery design is the emphasis on sustainability. The global push towards sustainable agriculture has led to innovations in

machine design that focus on energy efficiency and reduced emissions. Additionally, research into alternative energy sources, such as electric or hybrid systems for agricultural machinery, is gaining traction as a means to further reduce environmental impacts.

11- The underlined word "characteristics" is closest in meaning to ..... .

1) features 2) fractures 3) structures 4) sophistries

12- The underlined word "its" refers to ..... .

1) equipment 2) sustainability
3) agricultural machinery design 4) agricultural productivity

13- All of the following phrases are mentioned in the passage EXCEPT ..... .

1) agricultural tasks 2) physical property
3) primary objectives 4) simulation technology

14- According to paragraph 2, how does the use of computer-aided design (CAD) affect agricultural machinery development?

1) It increases the complexity of machinery designs.
2) It focuses solely on aesthetic aspects of machinery.
3) It requires more resources than traditional methods.
4) It allows for iterative testing and refinement of designs.

15- According to the passage, which of the following statements is NOT true?

1) Research into alternative energy sources for agricultural machinery includes electric and hybrid systems.
2) The global trend in agricultural machinery design is moving away from energy efficiency and reduced emissions.
3) Advanced technologies such as automation and data analytics are integrated into agricultural machinery design.
4) Understanding local climatic factors is essential in the design process of agricultural machinery.

PASSAGE 2:

Research is fundamental to the advancement of greenhouse engineering, as it underpins innovations that enhance productivity, sustainability, and resilience in agricultural practices. The importance of research in this field cannot be overstated; it serves as the backbone for developing new technologies and methodologies that address the complex challenges faced by modern agriculture. One of the primary roles of research in greenhouse engineering is to improve crop yields through optimized growing conditions. Controlled environment agriculture relies on precise management of factors such as temperature, humidity, light, and nutrient levels. Research efforts focused on these variables have led to significant advancements in greenhouse design and operation.

Moreover, research facilitates the integration of advanced technologies such as automation and data analytics into greenhouse management. Research into data analytics enables farmers to make informed decisions based on predictive models that optimize resource use. As climate change continues to impact agricultural systems globally, research is essential for developing adaptive strategies that ensure food security. Investigations into climate-resilient crops are vital for maintaining productivity under changing conditions. By bridging the gap between theoretical knowledge and practical application, researchers can influence policy decisions that

support sustainable agricultural practices. Collaborative projects often lead to the development of best practices and guidelines that can be disseminated across the industry, enhancing overall efficiency and sustainability.

16- The underlined word "optimize" is closest in meaning to ..... .

1) ameliorate 2) procrastinate 3) investigate 4) eradicate

17- What is the best title for the passage?

1) Innovations in Greenhouse Design: The Role of Technology
2) Research Studies: The Backbone of Greenhouse Sustainability
3) Challenges in Greenhouse Agriculture: A Focus on Crop Yields
4) The Future of Greenhouse Farming: Climate Change and Engineering

18- According to the passage, which of the following statements is NOT true?

1) Innovations in greenhouse engineering are driven by research efforts focused on various environmental factors.
2) Sustainable agricultural practices can be supported through informed policy decisions influenced by research findings.
3) Data anlytics is irrelevant to modern greenhouse management, and it by no means can aid farmers regarding resources.
4) Conducting research on climate-resilient crops is crucial in order to maintain productivity under changing conditions.

19- The passage provides sufficient information to answer which of the following questions?

1) Which crops are most affected by climate change?
2) How does research contribute to greenhouse engineering?
3) What are the primary challenges faced by modern agriculture?
4) What are the historical developments in agricultural practices?

20- Which of the following words best describes the writer's attitude to collaborative projects?

1) Critical 2) Skeptical 3) Indifferent 4) Supportive

PASSAGE 3:

Renewable energy is a pivotal component in the global transition towards sustainable energy systems, particularly in the context of biosystem mechanical engineering. This field encompasses the design and optimization of systems that harness renewable energy sources, thereby contributing to environmental sustainability and energy efficiency. The primary types of renewable energy include solar, wind, hydroelectric, biomass, and geothermal energy. Each of these sources offers unique advantages and challenges. Solar energy, derived from sunlight, is one of the most abundant resources available. Photovoltaic (PV) systems convert sunlight directly into electricity, while solar thermal systems utilize sunlight to produce heat for residential or industrial applications. [1] The efficiency of solar panels has significantly improved over the past decades. However, challenges such as intermittent supply and high initial costs for installation remain prevalent.

Wind energy is another significant renewable resource that has gained traction globally. [2] Wind turbines convert kinetic energy from wind into mechanical power, which can then be transformed into electricity. Hydroelectric power harnesses the energy of flowing water to generate electricity. [3] It is one of the oldest and most established forms of renewable energy. Large-scale hydroelectric plants can produce significant amounts of electricity but may have

ecological implications due to habitat disruption. [4] This form of energy can be particularly advantageous in agricultural settings where waste products are abundant.

Advanced technologies such as anaerobic digestion convert biomass into biogas, providing a renewable source of energy while simultaneously managing waste. However, competition for land between food production and biomass cultivation poses a challenge that must be carefully managed. Geothermal energy taps into the Earth's internal heat to generate electricity or provide direct heating solutions. The potential for geothermal systems varies significantly by region; areas with high geological activity are particularly well-suited for geothermal development. Technological innovations are crucial for enhancing the efficiency and viability of renewable energy systems.

21- In which position marked by [1], [2], [3] and [4], can the following sentences best be inserted in the passage?
Conversely, small-scale hydro systems offer a more sustainable option with reduced environmental impacts. Biomass energy utilizes organic materials to produce heat or electricity.

1) [4] 2) [3] 3) [2] 4) [1]

22- According to the passage, which of the following statements is NOT true?

1) Solar thermal systems convert sunlight directly into electricity.
2) Each type of renewable energy has its own advantages and challenges.
3) Wind energy has gained global traction as a significant renewable resource.
4) Solar panels have become more efficient over the past decades.

23- According to paragraph 3, what technology is used to convert biomass into biogas?

1) Wind turbines 2) Photovoltaic systems
3) Anaerobic digestion 4) Geothermal pumps

24- Which of the following statements can best be inferred from the passage?

1) The initial costs of renewable energy systems are decreasing rapidly and will soon be negligible.
2) All forms of renewable energy are equally effective in contributing to environmental sustainability.
3) Innovations in technology are considered essential for improving the efficacy of renewable energy systems.
4) Geothermal energy is in fact the most widely utilized form of renewable energy worldwide.

25- Why does the writer mention the competition for land between food production and biomass cultivation?

1) To indicate that land is becoming increasingly abundant for both uses
2) To argue that biomass cultivation has no impact on agricultural practices
3) To suggest that biomass cultivation is more important than food production
4) To highlight a challenge that must be addressed in renewable energy systems

ریاضیات:

۲۶- شارگذرای میدان برداری $\vec{F}(x,y,z) = ۳x\vec{i} + z\vec{j} + y\vec{k}$ بر سطح خارجی کره $x^۲ + y^۲ + z^۲ = ۱$، کدام است؟

۱) صفر
۲) π
۳) ۲π
۴) ۴π

۲۷- مشتق جهتی $f(x,y,z)=x^2+2y^5\sin(y^5)\cos(y^5)+z^3$، در نقطه $(-1,0,2)$، در جهت بردار $\left(\frac{-1}{\sqrt{3}},\frac{-1}{\sqrt{3}},\frac{-1}{\sqrt{3}}\right)$، کدام ضریب $\frac{1}{\sqrt{3}}$ است؟

۱) -10

۲) 13

۳) -11

۴) 8

۲۸- اگر $uvw=z$ و $u=x+y+z$، $uvw\neq z$، آنگاه دترمینال ماتریس $\frac{\partial(x,y,z)}{\partial(u,v,w)}$، کدام است؟

۱) $\frac{u}{v}$

۲) $2uv$

۳) uv^2

۴) u^2v

۲۹- اگر u، v و w سه بردار در فضا و $w\times u=w\times v, u\neq v$، آنگاه کدام مورد نادرست است؟

۱) w بر $u-v$ عمود است.

۲) w موازی $u-v$ است.

۳) u، v و w موازی یک صفحه‌اند.

۴) $w.(u\times v)=0$

۳۰- فرض کنید میدان برداری $\vec{F}(x,y,z)=xz\vec{i}+2x^2z\vec{j}+x^2\vec{k}$ در هر نقطه (x,y,z) بر منحنی‌های C مماس باشند. ضابطه این منحنی‌ها کدام است؟

۱) $\begin{cases}x^2+c_1=y\\ z^2+c_2=y\end{cases}$

۲) $\begin{cases}x^2+c_1=y^2\\ z^2+c_2=y^2\end{cases}$

۳) $\begin{cases}x^2+c_1=y\\ z^2+c_2=y^2\end{cases}$

۴) $\begin{cases}x^2+c_1=y^2\\ z^2+c_2=y\end{cases}$

۳۱- $L^{-1}\left\{e^{-2s}\ln\left(\frac{s}{s-1}\right)\right\}$ کدام است؟ ($u_a(t)$ تابع پله واحد (هیوی ساید) در $t=a$ است.)

۱) $u_2(t)\frac{e^{t+2}+1}{t+2}$

۲) $u_2(t)\frac{e^{t+2}-1}{t+2}$

۳) $u_2(t)\frac{e^{t-2}+1}{t-2}$

۴) $u_2(t)\frac{e^{t-2}-1}{t-2}$

۳۲- اگر $\frac{b-as}{s^2+5}$ تبدیل لاپلاس تابع $f(t)=\sqrt{5}\cos(\sqrt{5}\,t)-\sin(\sqrt{5}\,t)$ باشد، آنگاه مقدار a و b کدام‌اند؟

۱) $a=b=\sqrt{5}$

۲) $a=b=-\sqrt{5}$

۳) $b=-\sqrt{5}\ ,a=\sqrt{5}$

۴) $b=\sqrt{5}\ ,a=-\sqrt{5}$

۳۳- اگر $f(x,y)=\cos(xy)$، آنگاه f_{xy} کدام است؟

۱) $-\sin(xy)-xy\cos(xy)$

۲) $-\cos(xy)-xy\cos(xy)$

۳) $-\sin(xy)-xy\sin(xy)$

۴) $-\cos(xy)-xy\sin(xy)$

۳۴- مقدار $\int_{y=0}^{1}\int_{z=0}^{1-y}\int_{x=-\sqrt{y}}^{\sqrt{y}}\frac{1}{\sqrt{y}}dxdzdy$، کدام است؟

۱) ۲-

۲) ۲

۳) ۱-

۴) ۱

۳۵- اگر $N=\begin{bmatrix}-2&1&0&0&0\\-1&2&0&0&0\\0&0&-3&0&0\\0&0&3&2&0\\0&0&0&0&1\end{bmatrix}$، آنگاه مقدار $\det(N)$ کدام است؟

۱) ۲۴

۲) ۱۸

۳) ۶

۴) ۲۴-

۳۶- مقادیر ویژه ماتریس $\begin{bmatrix}1&1&0\\4&1&0\\2&3&1\end{bmatrix}$ کدام‌اند؟

۱) ۱-,۱-,۳

۲) ۱-,۱,۳

۳) ۳-,۱-,۱

۴) ۱,۱,۳

۳۷- جواب عمومی معادله دیفرانسیل $2xy' = 2y + \sqrt{x^2 - y^2}$ کدام است؟

۱) $2\sin^{-1}(\frac{y}{x}) = c + \ln x$

۲) $2\cos^{-1}(\frac{y}{x}) = c + \ln x$

۳) $2\sin^{-1}(\frac{y}{x}) = c - \ln x$

۴) $2\cos^{-1}(\frac{y}{x}) = c - \ln x$

۳۸- مقدار $y(e)$ از حل معادله دیفرانسیل $(\frac{y}{x} + 6x)\,dx + (\ln x - 2)\,dy = 0$ با شرط $y(1) = 1$ کدام است؟

۱) $3\ln 2 - 2$

۲) $3\ln 2 + 2$

۳) $3e^2 - 1$

۴) $3e^2 + 1$

۳۹- اگر $y_1 = x^{\frac{1}{3}}$ و $y_2 = x^{-\frac{1}{3}}$ دو جواب معادله دیفرانسیل $y'' + p(x)y' + q(x)y = 0$ باشند، آنگاه $p(x)$ و $q(x)$ کدام‌اند؟

۱) $q(x) = \frac{-1}{9}x^{-2}, p(x) = x^{-2}$

۲) $q(x) = \frac{-1}{9}x^{-1}, p(x) = x^{-2}$

۳) $q(x) = \frac{-1}{9}x^{-2}, p(x) = x^{-1}$

۴) $q(x) = \frac{-1}{9}x^{-1}, p(x) = x^{-1}$

۴۰- تبدیل لاپلاس $f(t) = (e^{3t} - e^{-3t})^2$ کدام است؟

۱) $\frac{72}{s(s^2 - 36)}$

۲) $\frac{72}{s(s^2 + 36)}$

۳) $\frac{72}{s^2 - 36}$

۴) $\frac{72}{s^2 + 36}$

۴۱- مقدار $\int_{0}^{\infty} e^{-3t}\sin^{2}(2t)\,dt$ کدام است؟

۱) $\frac{4}{25}$

۲) $\frac{8}{25}$

۳) $\frac{8}{75}$

۴) $\frac{4}{75}$

۴۲- تبدیل لاپلاس $f(t)=\sqrt{t}e^{t}$ کدام است؟

۱) $\frac{-\Gamma(\frac{3}{2})}{s^{\frac{3}{2}}}$

۲) $\frac{-\Gamma(\frac{3}{2})}{(s-1)^{\frac{3}{2}}}$

۳) $\frac{\Gamma(\frac{3}{2})}{s^{\frac{3}{2}}}$

۴) $\frac{\Gamma(\frac{3}{2})}{(s-1)^{\frac{3}{2}}}$

۴۳- برد تابع $f(x)=x^{x}-1$ به‌ازای $x>0$، کدام است؟

۱) $\left[\frac{1}{\sqrt[e]{e}}-1,+\infty\right)$

۲) $[1,+\infty)$

۳) $(-\infty,\sqrt[e]{e}-1)\cup(\sqrt[e]{e}+1,+\infty)$

۴) $\mathbb{R}$

۴۴- اگر معادله دیفرانسیل $(x^{-1}+y^{-1})dx+2axy^{-2}dy=0$ کامل باشد، آنگاه مقدار a کدام است؟

۱) $-\frac{1}{4}$

۲) $\frac{1}{4}$

۳) $\frac{1}{2}$

۴) $-\frac{1}{2}$

۴۵- نوع توابع $f(x)=\log\left(\frac{1-x}{1+x}\right)$ و $g(x)=|x+2|+|x-2|$، در دامنه تعریف تابع، به‌ترتیب، کدام است؟

۱) فرد ـ زوج

۲) زوج ـ فرد

۳) زوج ـ زوج

۴) فرد ـ فرد

استاتیک، دینامیک و مقاومت مصالح:

۴۶-

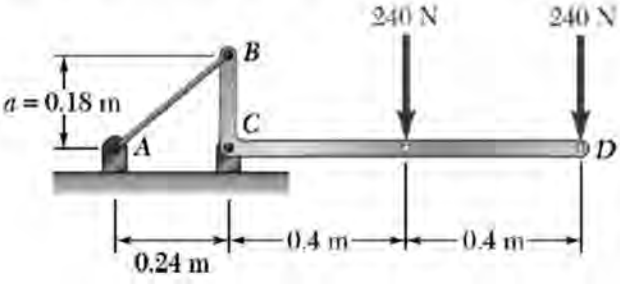

عضو **BCD** در نقطه **C**، دارای تکیه‌گاه مفصلی است و در نقطه **B**، به کابل **AB** متصل است. مقدار کشش در کابل **AB** برحسب نیوتن کدام است؟

۱) ۱۲۰۰
۲) ۱۶۰۰
۳) ۱۸۰۰
۴) ۲۰۰۰

۴۷-

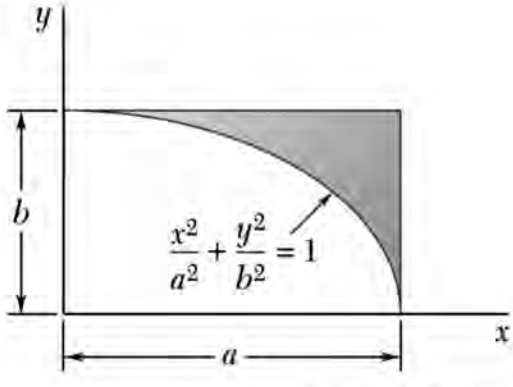

گشتاور اول سطح رنگی نسبت به محور **y**، کدام است؟

۱) $\frac{1}{3}a^2b$
۲) $\frac{1}{6}a^2b$
۳) $\frac{1}{6}ab^2$
۴) $\frac{1}{3}ab^2$

۴۸-

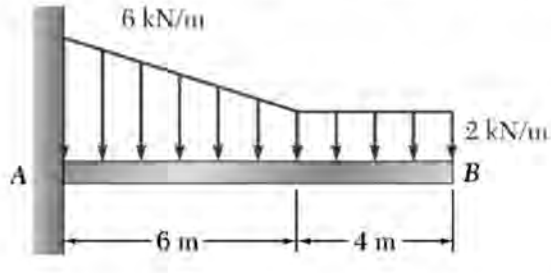

مقدار گشتاور تکیه‌گاهی در تکیه‌گاه ثابت تیر نشان‌داده‌شده، برحسب **kN.m** کدام است؟

۱) ۵۲
۲) ۷۶
۳) ۱۲۴
۴) ۱۴۸

۴۹-

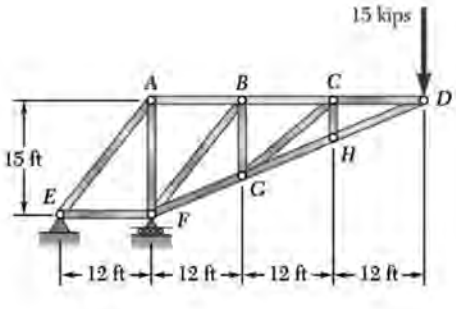

تعداد اعضای صفرنیرویی خرپای نشان‌داده‌شده، کدام است؟

۱) ۱
۲) ۲
۳) ۳
۴) ۴

۵۰-

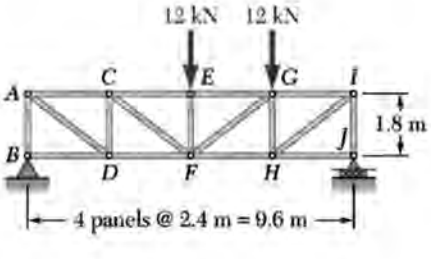

نیرو در عضو **FH** خرپای نشان‌داده‌شده، چند کیلونیوتن است؟

۱) ۱۲
۲) ۱۴
۳) ۲۰
۴) ۲۴

۵۱-

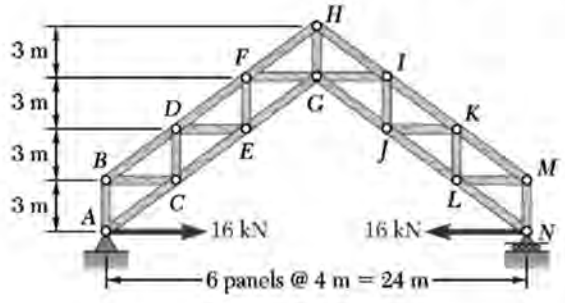

در خرپای نشان‌داده‌شده، نیروی عضو **GI** چند کیلونیوتن و به کدام صورت است؟

۱) ۶۰ ـ فشاری
۲) ۶۰ ـ کششی
۳) ۱۶ ـ کششی
۴) ۱۶ ـ فشاری

۵۲-

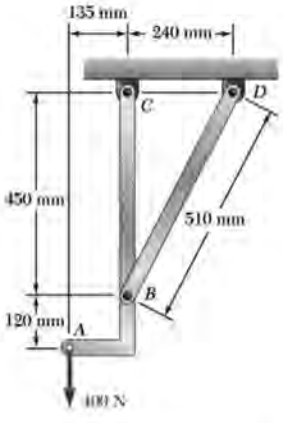

نیروی داخلی عضو **BD** چند نیوتن و به کدام صورت است؟

۱) ۲۸۰ ـ کششی
۲) ۲۵۵ ـ فشاری
۳) ۲۵۵ ـ کششی
۴) ۲۸۰ ـ فشاری

۵۳-

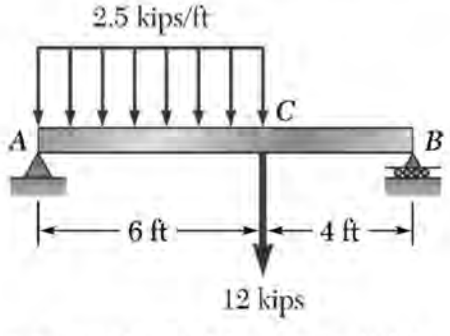

در تیر نشان‌داده‌شده، مقدار بیشینه مطلق گشتاور خمشی در طول تیر، چند **kip.ft** است؟

۱) ۳۵/۱
۲) ۴۱/۸
۳) ۴۶/۸
۴) ۹۱/۸

۵۴-

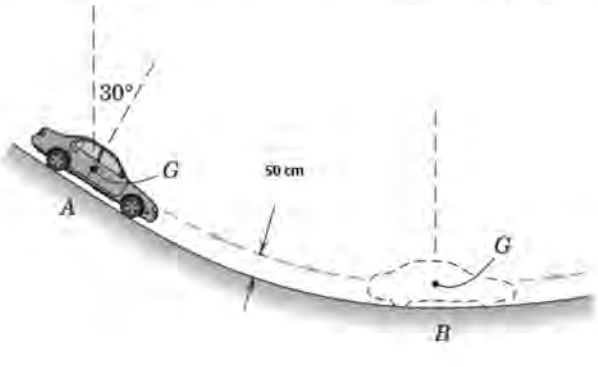

مرکز جرم یک خودرو در نقطه **A**، دارای سرعت ۵۰ کیلومتر بر ساعت و ۱/۵ ثانیه بعد در نقطه **B**، دارای سرعت ۷۲ کیلومتر در ساعت است. اگر شعاع انحنا در نقطه **B** برابر ۵/۵ متر باشد، سرعت زاویه‌ای خودرو در نقطه **B**، چند رادیان بر ثانیه است؟

۱) $\omega_B = 2$
۲) $\omega_B = 2/5$
۳) $\omega_B = 3$
۴) $\omega_B = 4$

۵۵-

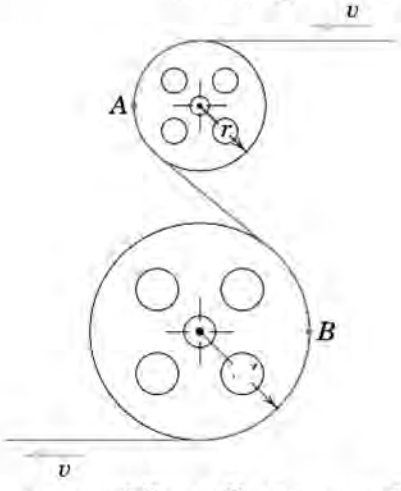

یک نوارمغناطیسی از لابه‌لای دو قرقره سبک عبور می‌کند. اگر سرعت V نوار ثابت باشد و اگر $a_A = ۲\, a_B$ و شعاع قرقره بزرگ‌تر $r_B = ۴۰\ cm$ باشد، شعاع قرقره کوچک‌تر (r_A)، چند سانتی‌متر است؟

۱) ۱۰
۲) ۲۰
۳) ۳۰
۴) ۴۰

۵۶-

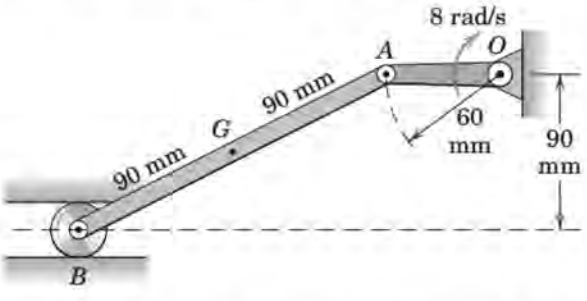

در لحظه نشان‌داده‌شده که میل لنگ OA از موقعیت افقی عبور می‌کند، V_G سرعت مرکز G عضو AB، چند میلی‌متر بر ثانیه است؟

۱) $۸۰\sqrt{۲}$
۲) $۸۰\sqrt{۳}$
۳) $۱۶۰\sqrt{۲}$
۴) $۱۶۰\sqrt{۳}$

۵۷-

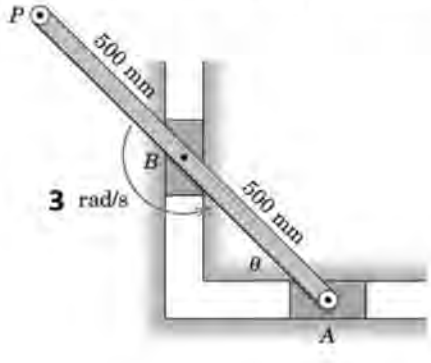

در شکل زیر، اگر سرعت زاویه‌ای میله به هنگام عبور از موقعیت $\theta = ۴۵$ درجه برابر با $۳\ rad/s$ پادساعتگرد باشد، سرعت نقطه A، چند متر بر ثانیه است؟

۱) $۰/۷۵\sqrt{۲}$
۲) $۰/۷۵\sqrt{۳}$
۳) $۱/۵\sqrt{۲}$
۴) $۱/۵\sqrt{۳}$

۵۸-

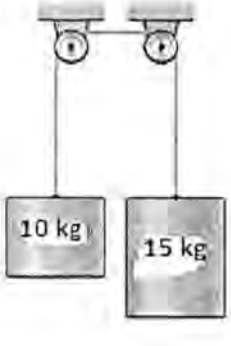

در شکل زیر، شتاب عمودی مربوط به استوانه ۱۰ کیلوگرمی، چند متر بر مجذور ثانیه است؟ $(g = ۱۰\frac{m}{s^۲})$

۱) صفر
۲) ۵
۳) ۱۰
۴) ۱۵

۵۹-

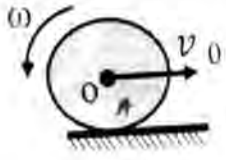

دیسک نشان‌داده‌شده در شکل زیر، دارای شعاع $5\,cm$ است و روی سطح بدون اصطکاک، غلتش همراه با لغزش انجام می‌دهد. اگر مرکز دیسک با سرعت ثابت $16\,\frac{cm}{s}$ به‌طرف راست حرکت کند و دیسک با سرعت $8\,\frac{rad}{s}$ در خلاف عقربه‌های ساعت دوران نماید، سرعت نقطه‌ای از دیسک که در تماس با زمین است، چند سانتی‌متر بر ثانیه است؟

۱) صفر
۲) ۱۶
۳) ۲۴
۴) ۵۶

۶۰-

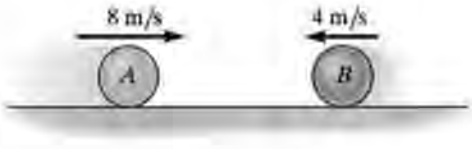

گلوله A به جرم ۳ کیلوگرم، با سرعت $8\,\frac{m}{s}$ به‌صورت مستقیم با گلوله B به جرم ۲ کیلوگرم که با سرعت $4\,\frac{m}{s}$ درحالِ حرکت است، برخورد می‌کند. اگر ضریب بازگشت $e = 0/7$ باشد، سرعت دو گلوله پس از برخورد، چند متر بر ثانیه است؟

۱) $V_B = 8$ به طرف چپ
$V_A = 4$ به طرف راست
۲) $V_B = 8$ به طرف راست
$V_A = 4$ به طرف چپ
۳) $V_B = 8/24$ به طرف راست
$V_A = 0/16$ به طرف چپ
۴) $V_B = 8/24$ به طرف چپ
$0/16$ به طرف راست

۶۱-

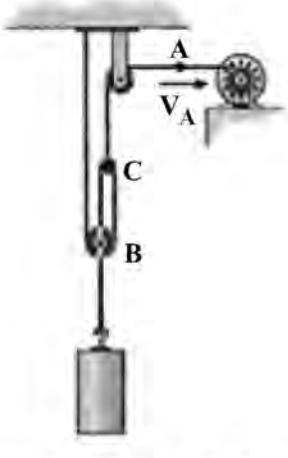

کابل در نقطه A با سرعت $V_A = 3\,\frac{m}{s}$ توسط موتور کشیده می‌شود، سرعت بلوک (V_B) چند متر بر ثانیه است؟

۱) ۲
۲) ۳
۳) ۴
۴) ۶

۶۲- اگر $\sigma_{P1} = 85\,MPa$، $\sigma_{P2} = -45\,MPa$، $\sigma_y = 250\,MPa$ و $\tau_{max} = 65\,MPa$ باشند، مقدار ضریب اطمینان براساس حداکثر مقدار تنش برشی چقدر است؟

۱) ۱/۹۲
۲) ۲/۹۴
۳) ۳/۸۴
۴) ۵/۵۵

۶۳-

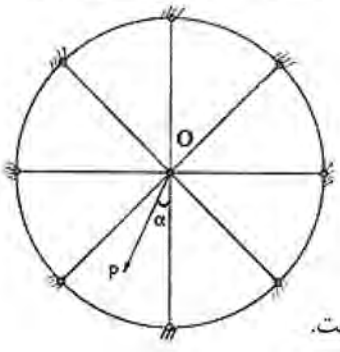

خرپای شکل زیر، شامل n $(n > ۲)$ میله مشابه است که در فواصل مساوی از یکدیگر قرار گرفته و همگی آنها در مفصل مشترک O به یکدیگر متصل هستند. کدام مورد درخصوص نیروی P که در صفحه خرپا در مفصل O وارد می‌شود، درست است؟

۱) تغییرمکان کل اتصال O در امتداد تک‌تک اتصالات است و مستقل از زاویه α است.
۲) تغییرمکان کل اتصال O در امتداد خط اثر نیروی P است و با افزایش α زیاد می‌شود.
۳) تغییرمکان کل اتصال O در امتداد خط اثر نیروی P است و با افزایش α کم می‌شود.
۴) تغییرمکان کل اتصال O در امتداد خط اثر نیروی P است و مستقل از زاویه α است.

۶۴-

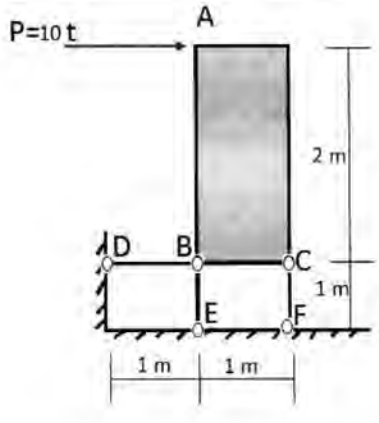

سازه صلب نشان‌داده‌شده، توسط سه میله فولادی با سطح مقطع یکسان $A = ۲۰\,cm^۲$ به فونداسیون متصل شده است. تنش در میله‌های BD و BE در اثر بار افقی ده‌تنی $(P = ۱۰\,t)$، به‌ترتیب، چند کیلوگرم بر سانتی‌مترمربع خواهد بود؟

$(E\,(\text{فولاد}) = ۲\times۱۰^۶\ \frac{kg}{cm^۲})$

۱) ۵۰۰ و ۱۰۰۰
۲) ۵۰ و ۱۰۰۰−
۳) ۱۰۰۰ و ۱۰۰۰
۴) ۵۰۰− و ۱۰۰۰−

۶۵-

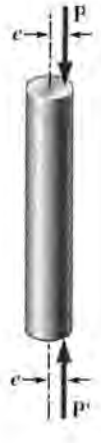

در ستون نشان‌داده‌شده، کدام مورد بیانگر رابطه حداکثر کمانش ستون است؟

۱) $y_{max} = e\left(\sec\frac{۱}{۲}\sqrt{\frac{P}{P_{cr}}} - ۱\right)$

۲) $y_{max} = e\left(\sec\frac{\pi}{۲}\sqrt{\frac{P}{P_{cr}}} - ۱\right)$

۳) $y_{max} = e\left(\sec\frac{\pi}{۲}\sqrt{\frac{P_{cr}}{P}} - ۱\right)$

۴) $y_{max} = e\left(\sec\frac{\pi}{۴}\sqrt{\frac{P_{cr}}{P}} - ۱\right)$

۶۶-

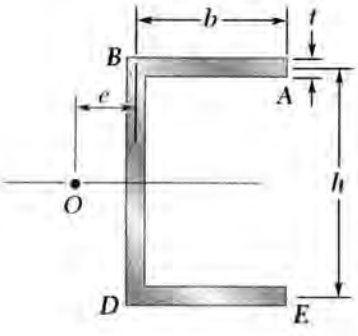

کدام مورد، رابطه مرکز برش پروفیل نشان‌داده‌شده را به‌درستی بیان می‌کند؟

۱) $e = \frac{th^2b^2}{4I}$

۲) $e = \frac{th^2b^2}{2I}$

۳) $e = \frac{th\,b^2}{4I}$

۴) $e = \frac{th^2b}{4I}$

۶۷-

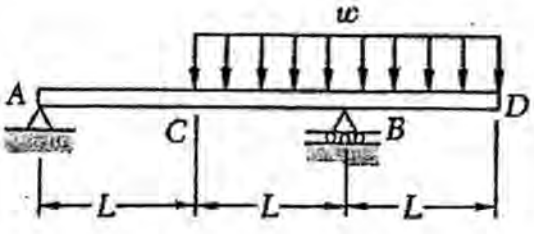

در تیر شکل زیر، درصورتی‌که $L = 1m$ و $\omega = 60\frac{N}{m}$ باشند، خیز نقطه C چقدر است؟

۱) $\frac{1}{EI}$

۲) $\frac{3}{2EI}$

۳) $\frac{2}{3EI}$

۴) $\frac{5}{4EI}$

۶۸-

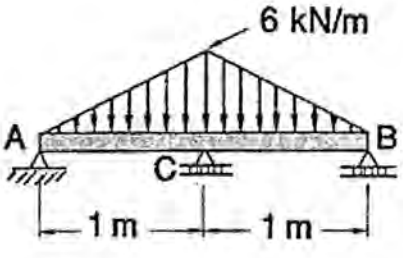

در تیر نامعین شکل زیر، نیروی واکنش تکیه‌گاه A چند کیلونیوتن است؟

۱) صفر

۲) ۰/۶

۳) ۳

۴) ۴/۸

۶۹-

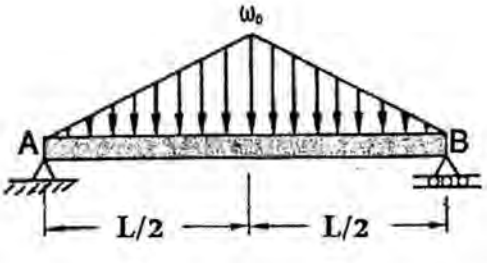

در تیر ساده شکل زیر، کدام مورد شیب نقطه A را بیان می‌کند؟

۱) $\frac{5\omega_0 L^3}{192EI}$

۲) $\frac{\omega_0 L^3}{64EI}$

۳) $\frac{\omega_0 L^3}{320EI}$

۴) $\frac{3\omega_0 L^3}{128EI}$

۷۰-

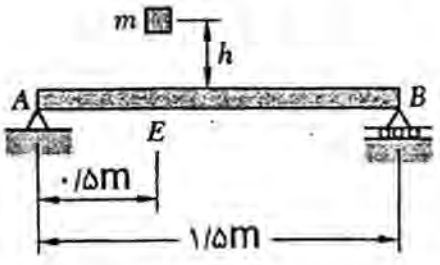

در تیر شکل زیر، کدام مورد رابطه خیز بیشینه (y_m) را برحسب نیروی بیشینه (P_m) بیان می‌کند؟

۱) $y_m = \frac{P_m}{18EI}$

۲) $y_m = \frac{P_m}{9EI}$

۳) $y_m = \frac{P_m}{EI}$

۴) $y_m = \frac{P_m}{36EI}$

طراحی اجزای ماشین و طراحی ماشین‌های کشاورزی:

۷۱- یک جوش نواری C شکل به ضخامت ۰/۲۵ in و به طول ۲ in، باری ثابت برابر با ۳۰۰۰ lb را در امتداد طول جوش تحمل می‌کند. اگر استحکام تسلیم فلز جوش ۵۰۰۰۰psi باشد، ضریب اطمینان اتصال جوش براساس معیار بیشینه تنش برشی چقدر است؟

۱) ۳

۲) $2\sqrt{2}$

۳) $\frac{25}{4}$

۴) $\frac{25}{12}\sqrt{2}$

۷۲- اگر یک سازه به‌طور همزمان، تحت اثر چند بار مختلف قرار گرفته باشد، برای محاسبه کدام مورد، اصل جمع آثار قابل استفاده نیست؟

۱) تنش‌ها

۲) عکس‌العمل‌ها

۳) انرژی کرنشی

۴) تغییر مکان‌ها

۷۳- یک پیچ مربعی تک‌راهه با گام ۶ میلی‌متر باید باری برابر با ۷۰ کیلونیوتن را بالا ببرد. درصورتی‌که توان انتقالی پیچ در سرعت دورانی ۶۰۰ دور در دقیقه برابر ۱۲ کیلووات باشد، بازده پیچ چقدر است؟

۱) ۲۵

۲) ۳۵

۳) ۴۵

۴) ۵۰

۷۴-

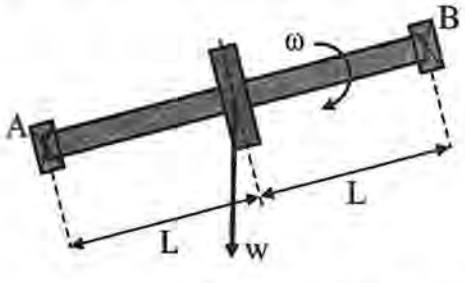

براساس بهترین انتخاب نوع بلبرینگ‌ها در تکیه‌گاه‌های A و B برای محور دوار AB نشان‌داده‌شده در شکل، مناسب‌ترین شرایط طراحی در کدام حالت فراهم می‌شود؟

۱) بلبرینگ A، نیروهای شعاعی و محوری تحمل کند و بلبرینگ B، فقط نیروی شعاعی تحمل کند.

۲) بلبرینگ A، فقط نیروی محوری تحمل کند و بلبرینگ B، نیروهای محوری و شعاعی تحمل کند.

۳) بلبرینگ A، فقط نیروی شعاعی تحمل کند و بلبرینگ B، نیروهای محوری و شعاعی تحمل کند.

۴) بلبرینگ A، نیروهای شعاعی و محوری تحمل نکند و بلبرینگ B، فقط نیروی شعاعی تحمل نکند.

۷۵- در یک مجموعه چرخ‌دنده، برای داشتن یک نسبت سرعت برابر با ۱۲۰، از سه جفت چرخ‌دنده با نسبت‌های e1، e2 و e3 استفاده می‌شود. مناسب‌ترین حالت برای داشتن چنین نسبتی، کدام است؟

۱) $e = ۴ \times ۵ \times ۶$
۲) $e = ۴/۴ \times ۴/۹ \times ۵/۶$
۳) $e = ۳ \times ۴ \times ۱۰$
۴) $e = ۲ \times ۶ \times ۱۰$

۷۶- درصورتی‌که روی محوری $\sigma_a = ۱۰۰\ MPa$ و $\sigma_m = ۵۰۰\ MPa$ باشند و جنس محور از فولاد با $S_{ut} = ۸۰۰\ MPa$ و $S_y = ۵۵۰\ MPa$ و حدّ دوام تصحیح‌شده $S_y = ۳۰۰\ MPa$ باشد، براساس معیار خستگی گودمن، کدام مورد درست است؟

۱) محور با ضریب ایمنی ۱/۰۴ گسیخته نمی‌شود.
۲) محور تحت بارگذاری داده‌شده گسیخته می‌شود.
۳) محور با ضریب ایمنی ۱/۶ گسیخته نمی‌شود.
۴) محور با ضریب ایمنی ۳ گسیخته نمی‌شود.

۷۷- کدام مورد نتیجه عملیات خاک‌ورزی با هدف نرم‌کردن خاک را به‌درستی بیان می‌کند؟

۱) کاهش جرم مخصوص جامد و افزایش حجم و پیوستگی منافذ
۲) کاهش جرم مخصوص ظاهری و افزایش حجم و پیوستگی منافذ
۳) کاهش جرم مخصوص ظاهری و افزایش تعداد خاک دانه‌ها
۴) کاهش جرم مخصوص جامد و افزایش تعداد خاک دانه‌ها

۷۸- هنگام عملیات خاک‌ورزی در ناحیه‌های گسیختگی ترد و گسیختگی فشاری، به‌ترتیب خاکدانه‌ها به کدام سمت حرکت می‌کنند؟

۱) بالا ـ جانب واحد خاک‌ورز
۲) بالا ـ پایین
۳) جانب واحد خاک‌ورز ـ بالا
۴) جانب واحد خاک‌ورز ـ پایین

۷۹- مقاومت کششی و مقاومت کششی ویژه یک زیرشکن بالدار نسبت به یک زیرشکن معمولی، به‌ترتیب، چگونه است؟

۱) بیشتر ـ بیشتر
۲) کمتر ـ بیشتر
۳) بیشتر ـ کمتر
۴) کمتر ـ کمتر

۸۰- یک تیغه مورب خاک‌ورز به طول و عرض ۲۵ و ۳۰ سانتی‌متر با زاویه تمایل ۳۰° نسبت به افق در عمق ۲۰ سانتی‌متری در یک خاک کشاورزی با سرعت پیشروی ۲ متر بر ثانیه کار می‌کند. اگر وزن مخصوص ظاهری خاک ۱۵ کیلونیوتن بر مترمکعب و زاویه سطح شکست بلوک خاک با افق ۶۰° باشد، نیروی حاصل از شتاب بلوک خاک روی ابزار، چند نیوتن است؟ (شتاب ثقل ۱۰ متر بر مجذور ثانیه درنظر گرفته شود.)

۱) ۴۰۵
۲) ۲۲۵
۳) ۱۸۰
۴) ۹۰

۸۱- طی یک آزمون سه‌محوری منسجم زهکشی‌شده، با اعمال فشار هیدرواستاتیکی ۲۰ کیلوپاسکال و تنش جداکننده ۲۰۰ کیلوپاسکال، یک نمونه خاک کشاورزی گسیخته شد. چنانچه زاویه شکست نمونه خاک نسبت به راستای تنش اصلی بزرگ‌تر برابر $۶۷/۵^\circ$ باشد، مقدار چسبندگی خاک چند کیلوپاسکال است؟

۱) $۱۰۰\sqrt{۲} - ۱۲۰$
۲) ۲۰
۳) ۳۰
۴) $۱۰۰ - ۱۰۰\sqrt{۲}$

۸۲- هنگام استفاده از ادوات خاک‌ورز، کاهش فشار محصورکننده خاک سبب کدام پدیده خواهد شد و برای این کار از چه راهکاری می‌توان استفاده کرد؟

۱) افزایش عمق بحرانی ـ خاک‌ورزی دومرحله‌ای
۲) کاهش عمق بحرانی ـ ابزار مرکب
۳) افزایش عمق بحرانی ـ ادوات عقب‌سو
۴) کاهش عمق بحرانی ـ ادوات عقب‌سو

۸۳- یک ساقه زنده یونجه به قطر d میلی‌متر در فاصله ۳۰ میلی‌متری از سطح زمین، تحت بار افقی قرار گرفته و همانند یک تیر یک‌سر درگیر عمل می‌کند. اگر مقاومت نهایی ساقه براساس تمام سطح مقطع آن ۳۲ نیوتن بر میلی‌مترمربع باشد، نیروی افقی که سبب شکست خمشی ساقه می‌شود، چند نیوتن است؟

۱) $\frac{\pi d^3}{15}$ ۲) $\frac{\pi d^3}{32}$

۳) $\frac{\pi d^3}{64}$ ۴) $\frac{\pi d^3}{30}$

۸۴- کدام تیغه برش برای برداشت صحیح یونجه و شبدر دوساله با موور شانه‌ای مناسب است؟

۱) با لبه دندانه مضرس از رو ۲) با لبه دندانه مضرس از زیر

۳) با لبه‌های ساده ۴) با لبه دندانه مضرس از رو و زیر

۸۵- کدام مورد، علت پاشیدن آب بر روی محصول خشک واردشده به حبه‌کن را به‌درستی بیان می‌کند؟

۱) افزایش کیفیت تغذیه محصول

۲) مربوط‌کردن محصول برای قطعه‌قطعه‌شدن بهتر

۳) خنک‌کردن محصول در اثر تبخیر آب از سطح محصول

۴) فعال‌کردن آنزیم‌های سطح محصول برای تشدید چسبندگی

۸۶- اگر سرعت پیشروی یک کمباین گندم ۶ کیلومتر بر ساعت و سرعت دورانی موتور آن ۱۵۰۰ دور در دقیقه باشد، نسبت تبدیل سرعت دورانی تا چرخ و فلک چقدر باشد تا حداقل سرعت مناسب چرخ و فلک تأمین شود؟ (قطر چرخ و فلک ۱ متر است.)

۱) $\frac{24}{\pi}$ ۲) $\frac{18}{\pi}$

۳) $\frac{12}{\pi}$ ۴) $\frac{6}{\pi}$

۸۷- در زمان خاموش‌شدن ناگهانی تراکتور به هنگام کار با موور بشقابی، کدام کلاچ عمل حفاظت تراکتور را برعهده دارد؟

۱) موتور تراکتور ۲) جغجغه‌ای ۳) برشی ۴) اصطکاکی

۸۸- کدام مورد، وظیفه چرخ طیار در بیلر را نشان می‌دهد؟

۱) کاهش دوران و جذب تغییرات انرژی مصرفی

۲) افزایش گشتاور و جذب تغییرات انرژی مصرفی

۳) جلوگیری از صدمه به تراکتور به‌هنگام خاموش شدن ناگهانی

۴) افزایش توان محور تواندهی به‌هنگام فشردن علوفه

۸۹- کاشتن نشاء با یک دستگاه نشاءکار دارای چرخ محرک فلزی با محیط ۳ متر و زنجیر نقاله با ۸ نگهدارنده نشاء موردنظر است. اگر فاصله نشاءها روی ردیف کاشت ۱۲/۵ سانتی‌متر و چرخ‌دنده روی محور چرخ محرک دارای ۳۶ دندانه باشد، تعداد دندانه چرخ‌دنده روی محور زنجیر نقاله باید چند باشد؟

۱) ۱۲ ۲) ۲۴

۳) ۳۶ ۴) ۴۸

۹۰- در کمبینات‌ها نیروی موردنیاز موزع، از کدام روش تأمین می‌شود؟

۱) محور همزن ۲) PTO تراکتور

۳) چرخ زمین‌گرد ۴) چرخ‌های پوشاننده

۹۱- اگر الگوی کاشت ۵۰×۲۵ سانتی‌متر، تلفات کاشت ۲۰ درصد و وزن هزار دانه بذر ۲۲۵ گرم باشند، مقدار بذر موردنیاز چند کیلوگرم در هکتار است؟

۱) ۱۸/۶ ۲) ۱۹/۶

۳) ۲۰/۶ ۴) ۲۱/۶

۹۲- یک دستگاه سمپاش با تعداد ۲۴ نازل به فاصله ۵۰ سانتی‌متر از یکدیگر با سرعت پیشروی ۹ کیلومتر بر ساعت برای سمپاشی ۲۰۰ لیتر در هکتار درنظر گرفته شده است. برای این عملیات، دبی نازل‌ها چند لیتر در دقیقه باید تنظیم شود؟

۱) ۱/۵ ۲) ۲/۲۵

۳) ۳ ۴) ۱۵

۹۳- کدام مورد در افزایش بازده مزرعه‌ای یک سمپاش، بیشتر مؤثر است؟

۱) فشار پمپ ۲) ظرفیت مخزن

۳) ارتفاع دکل ۴) دبی نازل

۹۴- از یک کودپاش گریز از مرکز نوع سوار، برای کودپاشی یک مزرعه به‌مقدار ۲۰۰ کیلوگرم در هکتار استفاده می‌شود. در یک مسیر رفت‌وبرگشت در راستای طول زمین به‌اندازه ۱۵۰ متر با ۲۰ ٪ همپوشانی و با عرض پاشش ۱۰ متر، چند کیلوگرم کود پاشیده می‌شود؟

۱) ۲۴ ۲) ۳۶

۳) ۴۸ ۴) ۹۶

۹۵- کدام مکانیزم ذره‌سازی در سمپاش‌ها، کمترین مقدار محلول مصرفی در هکتار را به‌همراه دارد؟

۱) هیدرومکانیکی ۲) هیدرونئوماتیکی

۳) نئوماتیکی ۴) هیدرولیکی

مکانیک سیالات و ترمودینامیک:

۹۶-

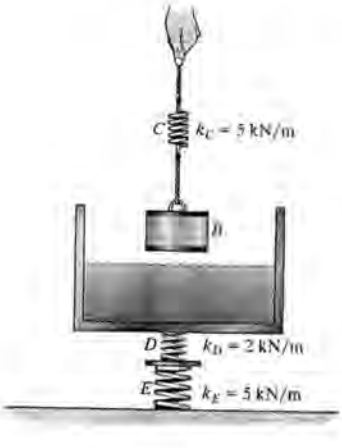

در شکل نشان‌داده‌شده جرم ظرف همراه با آب ۲۰ کیلوگرم است. چنانچه چگالی وزنه B برابر با ۳۰۰۰ کیلوگرم بر مترمکعب و جرم آن ۳۰ کیلوگرم باشد، تغییر طول فنرهای C، D و E وقتی وزنه B به طول کامل در آب غوطه‌ور می‌شود، به‌ترتیب، چند سانتی‌متر خواهند بود؟ (شتاب ثقل ۱۰ متر بر مجذور ثانیه است.)

۱) ۶، ۵ و ۲

۲) ۶، ۱۰ و ۴

۳) ۴، ۷/۵ و ۳

۴) ۴، ۱۵ و۶

۹۷-

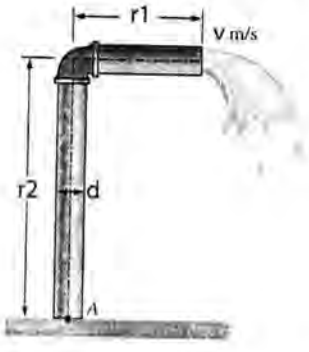

آب زیرزمینی از طریق لوله‌ای به قطر d، مطابق شکل با دبی جرمی $\dot{m}$ پمپ و با سرعت متوسط v متر بر ثانیه به هوای اتمسفر تخلیه می‌شود. وزن قسمت افقی لوله درصورت پر شدن با آب، w نیوتن بر یک متر طول لوله است. لوله توسط یک پایه بتنی روی زمین مهار می‌شود. طول قسمت افقی چقدر باشد تا ممان خمشی در نقطه A صفر شود؟

۱) $\sqrt{\frac{r_2\dot{m}v}{4w}}$

۲) $\sqrt{\frac{r_2\dot{m}v}{2w}}$

۳) $\sqrt{\frac{2r_2\dot{m}v}{w}}$

۴) $\sqrt{\frac{r_2\dot{m}v}{w}}$

۹۸-

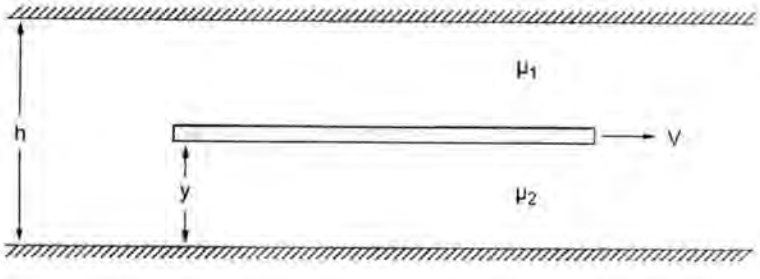

از طریق یک شکاف بسیار باریک به ارتفاع h، صفحه‌ای نازک با وسعت زیاد با سرعت V کشیده می‌شود. در یک طرف صفحه، روغن با ویسکوزیته μ_1 و در طرف دیگر، روغن با ویسکوزیته μ_2 قرار دارد. رابطه موقعیت صفحه برای آنکه نیروی لازم برای کشیدن صفحه کمینه باشد، کدام است؟

۱) $y = \frac{h}{1-\sqrt{\frac{\mu_2}{\mu_1}}}$

۲) $y = \frac{h}{1+\sqrt{\frac{\mu_2}{\mu_1}}}$

۳) $y = \frac{h}{1-\sqrt{\frac{\mu_1}{\mu_2}}}$

۴) $y = \frac{h}{1+\sqrt{\frac{\mu_1}{\mu_2}}}$

۹۹-

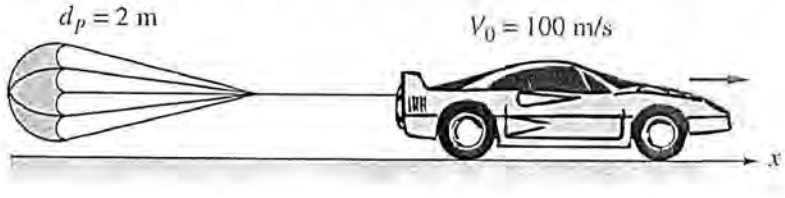

درنظر است که از سرعت خودرویی با سرعت اولیه ۱۰۰ متر بر ثانیه، جرم ۲ تن، ضریب درگ ۰/۴ و مساحت یک مترمربع با چتری به قطر ۲ متر و ضریب درگ ۱/۲ کاسته شود. چنانچه خودرو از ترمز استفاده نکند، از مقاومت غلتشی صرف‌نظر شود و مقادیر چگالی هوا $1kg/m^3$ و عدد پی ۳ باشند، سرعت آن بعد از ۱۰ ثانیه، چند متر بر ثانیه است؟

۱) ۱۰

۲) ۲۵

۳) ۵۰

۴) ۶۶

۱۰۰- برای اندازه‌گیری کدام مورد، از لوله پیتوت استفاده می‌شود؟

۱) فشار دینامیکی ۲) فشار استاتیک

۳) فشار رکود ۴) سرعت در نقطه ایستایی

۱۰۱- اگر هوا گاز ایده‌آل، ساکن و دمای آن ثابت فرض شود، تغییرات فشار هوا با ارتفاع چگونه است؟

۱) سهموی ۲) نمایی ۳) لگاریتمی ۴) خطی

۱۰۲- تغییرات کوچک کدام خصوصیت سیال، باعث ایجاد ضربه قوچ در لوله‌های انتقال آب می‌شود؟

۱) الاستیسیته ۲) کشش سطحی ۳) چگالی ۴) ویسکوزیته

۱۰۳- کدام عدد، نسبت نیروهای اینرسی به گرانشی را نشان می‌دهد؟

۱) اویلر (Euler) ۲) کوشی (Cauchy)

۳) رینولدز (Reynolds) ۴) فرود (Froude)

۱۰۴-

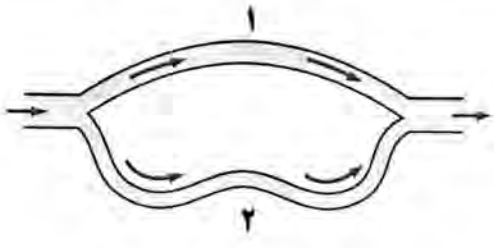

چنانچه آب در مسیر نشان‌داده‌شده در شکل جریان یابد، به‌گونه‌ای که جنس همه لوله‌ها یکسان بوده و قطر لوله و سرعت جریان در مسیر ۱ به‌ترتیب ۲ و ۰/۵ برابر قطر لوله و سرعت جریان در مسیر ۲ باشد، طول مسیر ۱، چند برابر طول مسیر ۲ است؟

۱) ۲

۲) ۴

۳) ۸

۴) ۱۰

۱۰۵-

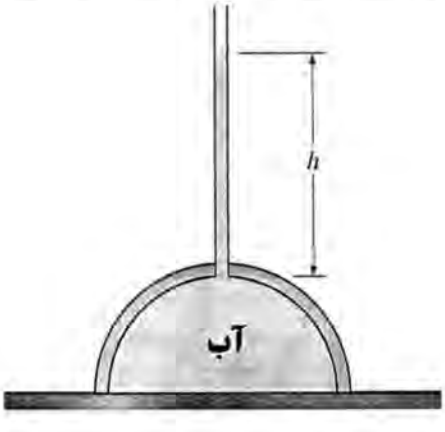

یک گنبد نیمکره‌ای ۳۶۰ تنی با شعاع ۶ متر روی یک سطح هموار، با آب پر شده است. می‌توان این گنبد را با چسباندن یک لوله طویل به بالا و پر کردن آن با آب بلند کرد. ارتفاع موردنیاز آب در لوله برای بلند کردن گنبد چند متر است؟ (از وزن لوله و آب موجود در آن صرف‌نظر کنید و عدد پی را ۳ و چگالی آب را ۱۰۰۰ کیلوگرم بر متر مکعب درنظر بگیرید.)

۱) ۱

۲) ۲

۳) $\frac{۵}{۳}$

۴) $\frac{۲۲}{۳}$

۱۰۶- یک تانکر خالی به خط لوله‌ای که در آن، گاز هلیوم در دمای T جریان دارد، متصل است. اگر سوپاپ باز شود و مقدار مشخصی از گاز وارد تانکر شود، دمای گاز داخل مخزن چقدر خواهد بود؟ (K نسبت ظرفیت گرمای ویژه در فشار ثابت به ظرفیت گرمای ویژه در حجم ثابت است.)

۱) $\frac{T}{K}$ ۲) KT

۳) $(۱+K)T$ ۴) $(۱-K)T$

۱۰۷- یک سیستم سیلندر ـ پیستون از m کیلوگرم گاز ایده‌آل در دمای T_1 پر شده است و مجموع نیروی خارجی مهارکننده پیستون متناسب با مجذور حجم سیلندر است. اگر دمای گاز بعد از انتقال گرما به T_2 برسد، کدام مورد کار انجام‌شده توسط سیلندر را نشان می‌دهد؟

۱) $\frac{mR(T_2 - T_1)}{4}$

۲) $\frac{mR(T_2 - T_1)}{2}$

۳) $\frac{mR(T_2 - T_1)}{3}$

۴) $mR(T_2 - T_1)$

۱۰۸- یک سیلندر دارای پیستون حاوی $0/1\,m^3$ گاز در فشار $560\,kPa$ است. این گاز مطابق رابطه $p = 700 - 1400V$ انبساط می‌یابد تا این‌که به حجم $0/4\,m^3$ و فشار $140\,kPa$ می‌رسد. چنانچه کار واقعی طی فرایند $65kJ$ باشد، کار تلف‌شده چند کیلوژول خواهد بود؟

۱) ۳۰

۲) ۴۰

۳) ۵۰

۴) ۶۰

۱۰۹- یک مول گاز ایده‌آل، در یک مخزن با حجم ثابت در دمای ۵۰۰ کلوین و فشار ۱ بار قرار دارد. درصورتی‌که معادل ۳۰۰۰۰ ژول به این گاز حرارت داده شود، تغییرات آنتروپی گاز چند ژول بر مول کلوین خواهد بود؟ (ظرفیت گرمای ویژه گاز در حجم ثابت، برابر ۳۰ ژول بر مول کلوین است.)

۱) $\frac{30}{Ln2}$

۲) $30\,Ln2$

۳) $\frac{30}{Ln3}$

۴) $30\,Ln3$

۱۱۰- هوا با فشار $100\,kPa$، دمای $40^\circ C$ و سرعت $300\frac{m}{s}$ وارد یک پخش‌کننده می‌شود و با دمای $84/2^\circ C$ و فشار $200kPa$ آن را ترک می‌کند. درصورتی‌که ظرفیت گرمای ویژه گاز در فشار ثابت در دمای $335\,K$ برابر $1\frac{kJ}{kg.K}$ باشد، سرعت خروجی هوا چند متر بر ثانیه است؟

۱) ۱۶

۲) ۲۰

۳) ۳۰

۴) ۴۰

۱۱۱- کدام مورد درخصوص مقدار آنتروپی تولیدی طی یک فرایند، درست است؟

۱) برای فرایند برگشت‌ناپذیر، منفی است.

۲) برای فرایند برگشت‌ناپذیر، مثبت است.

۳) برای فرایند برگشت‌پذیر، مثبت است.

۴) برای فرایند برگشت‌پذیر، منفی است.

۱۱۲- مقدار مشخصی گاز ایده‌آل در دمای T_1، فشار P_1 و حجم ویژه v_1 داخل پیستون زیر قرار دارد. اگر فنر رها گردد دما به T_2، فشار به P_2 و حجم ویژه به v_2 برسد، مقدار انتقال حرارت در واحد جرم در این فرایند، چقدر خواهد بود؟ (C_{vo} و C_{po} به‌ترتیب گرمایی حجم ثابت و فشار ثابت گاز هستند.)

۱) $C_{po}(T_2 - T_1) + 0/5(P_1 - P_2)(v_2 - v_1)$

۲) $C_{po}(T_2 - T_1) + 0/5(P_1 + P_2)(v_2 - v_1)$

۳) $C_{vo}(T_2 - T_1) + 0/5(P_1 - P_2)(v_2 + v_1)$

۴) $C_{vo}(T_2 - T_1) + 0/5(P_1 + P_2)(v_2 - v_1)$

۱۱۳- دمای محفظه یک یخچال با گرفتن $۳۶۰ \frac{kJ}{min}$ حرارت از آن، در $۴^\circ C$ ثابت باقی می‌ماند. چنانچه توان ورودی موردنیاز یخچال $۲ kW$ باشد، ضریب عملکرد یخچال و نرخ حرارتی که توسط یخچال وارد اتاق می‌شود به‌ترتیب، کدام است؟

۱) ۳ و $(۴/۸ \times ۱۰^۵ \frac{J}{min})$
۲) ۳ و $(۲/۴ \times ۱۰^۵ \frac{J}{min})$
۳) ۲ و $(۴/۸ \times ۱۰^۵ \frac{J}{min})$
۴) ۲ و $(۲/۴ \times ۱۰^۵ \frac{J}{min})$

۱۱۴- از یک پمپ حرارتی برای گرم کردن هوای یک آزمایشگاه استفاده می‌شود. دمای داخل آزمایشگاه در $۲۰^\circ C$ ثابت و دمای بیرون $-۲^\circ C$ است. چنانچه تلفات حرارتی $۸۰ \frac{MJ}{h}$ برآورد شود و ضریب عملکرد پمپ ۲/۵ باشد، به‌ترتیب، توان مصرفی پمپ برحسب کیلووات و نرخ حرارتی که از هوای سرد بیرون جذب می‌کند، برحسب کیلوژول بر ساعت چقدر هستند؟

۱) ۱۶۰۰۰ و ۲۴۰۰۰
۲) ۱۶۰۰۰ و ۴۸۰۰۰
۳) ۳۲۰۰۰ و ۲۴۰۰۰
۴) ۳۲۰۰۰ و ۴۸۰۰۰

۱۱۵- کدام مورد درخصوص تغییر دما در فرایندهای آیزنتروپیک برای مواد تراکم‌ناپذیر، درست است؟

۱) به‌صورت خطی کاهش می‌یابد.
۲) به‌صورت خطی افزایش می‌یابد.
۳) ثابت باقی می‌ماند.
۴) با رابطه درجه دو تغییر می‌کند.

۱۱۶- کدام مورد درست است؟

۱) طی فرایند کار انجام‌شده توسط چرخ پره‌دار درون مخزن گاز، کیفیت انرژی افزایش می‌یابد.
۲) طی فرایند انتقال حرارت، افزایش بی‌نظمی جسم سرد بیشتر از کاهش بی‌نظمی جسم داغ است.
۳) در غیاب اصطکاک، طی بلند کردن وزنه توسط یک محور گردان، کیفیت انرژی کاهش می‌یابد.
۴) اگر مولکول‌ها و به دنبال آن، انرژی کاملاً سازمان‌یافته تغییر نکند، آنتروپی افزایش می‌یابد.

۱۱۷- مقایسه بازده سیکل‌های ایده‌آل، کار نو و واقعی، به چه صورت است؟

۱) بازده سیکل واقعی < بازده سیکل ایده‌آل < بازده سیکل کارنو
۲) بازده سیکل واقعی < بازده سیکل کارنو < بازده سیکل ایده‌آل
۳) بازده سیکل کارنو < بازده سیکل واقعی < بازده سیکل ایده‌آل
۴) بازده سیکل واقعی < بازده سیکل کارنو = بازده سیکل ایده‌آل

۱۱۸- در داخل لوله‌ای یک بار، جریان توسعه‌یافته آرام و بار دیگر، جریان توسعه‌یافته آشفته داریم. چنانچه سرعت مرکز لوله در هر دو حالت یکسان باشد، کدام مورد درست است؟

۱) دبی جریان رژیم آشفته مساوی دبی جریان رژیم آرام است.
۲) دبی جریان رژیم آشفته بیشتر از دبی جریان رژیم آرام است.
۳) دبی جریان رژیم آشفته کمتر از دبی جریان رژیم آرام است.
۴) دبی جریان، به عوامل دیگری بستگی دارد.

۱۱۹- چنانچه مقطع ورودی سه کانال همگرا، واگرا و یکنواخت یکسان بوده و در هر سه، آب با سرعت یکسان وارد شود، کدام مورد درست است؟

۱) تنش برشی از یک فاصله به بعد، در هر سه کانال یکسان است.

۲) تنش برشی در کانال همگرا، کمترین و در کانال واگرا، بیشترین است.

۳) تنش برشی در کانال واگرا، کمترین و در کانال همگرا، بیشترین است.

۴) تنش برشی، مستقل از هندسه کانال است.

۱۲۰- جسمی با چگالی مخصوص در داخل آب ساکن رها می‌شود، درصورت وجود اصطکاک، مقدار شتاب اولیه آن برحسب شتاب ثقل، با کدام مورد منطبق است؟

۱) $a_y \le \frac{۲}{۳}g$

۲) $a_y = \frac{۲}{۳}g$

۳) $a_y > \frac{۲}{۳}g$

۴) $a_y < \frac{۲}{۳}g$

ابزار اندازه‌گیری:

۱۲۱- کدام مورد، بهره یک تقویت کننده را بیان می‌کند؟

۱) $\frac{\text{توان ورودی}}{\text{توان خروجی}}$

۲) $\frac{\text{بهره ولتاژ}}{\text{بهره جریان}}$

۳) $\frac{\text{بهره جریان}}{\text{بهره ولتاژ}}$

۴) بهره جریان × بهره ولتاژ

۱۲۲- حداقل ضریب حساسیت به کرنش در کرنش‌سنج‌ها در کدام مورد آمده است؟ (υ نسبت پوآسون ماده تشکیل دهنده است.)

۱) ۲υ

۲) $۱+\upsilon$

۳) $۱+۲\upsilon$

۴) $۲+۲\upsilon$

۱۲۳- رابطه بهره (Gain) برای تقویت‌کننده ناوارون‌ساز و تقویت‌کننده وارون‌ساز به‌ترتیب در کدام مورد آمده است؟ ($R_۱$ و $R_۲$ مقاومت موجود در مدار تقویت کننده هستند).

۱) $G = \frac{R_۲}{R_۱}$, $G = ۱+\frac{R_۲}{R_۱}$

۲) $G = -(\frac{R_۲}{R_۱})$, $G = ۱+\frac{R_۲}{R_۱}$

۳) $G = ۱+\frac{R_۲}{R_۱}$, $G = -(\frac{R_۲}{R_۱})$

۴) $G = ۱+\frac{R_۲}{R_۱}$, $G = \frac{R_۲}{R_۱}$

۱۲۴- کدام مورد روش‌های درست جبران خطای حاصل از دمای محیط هنگام استفاده از ترموکوپل را بیان می‌کند؟

۱) تعبیه حمام یخ و تعبیه پل وتستون مجهز به RTD

۲) تعبیه حمام بخار و تعبیه پل وتستون مجهز به RTD

۳) تعبیه حمام یخ و تعبیه پل نیمه‌وتستون مجهز به RTD

۴) تعبیه حمام بخار و تعبیه پل ربع وتستون مجهز به RTD

۱۲۵- پایین بودن خطای بارگذاری، از مزایای کدام سیستم اندازه‌گیری است؟

۱) خود مولد (self-generating)

۲) دستی (manual)

۳) خنثی (null)

۴) انحرافی (deflection)

۱۲۶- کدام مورد درست است؟

۱) تقویت‌کننده حامل نمی‌تواند سیگنال‌های dc را تقویت کند.

۲) یک تقویت‌کننده dc نمی‌تواند سیگنال‌های ac را تقویت کند.

۳) استفاده از پس‌خورد (feedback) در تقویت‌کننده‌ها، پاسخ فرکانسی را بهبود نمی‌بخشد.

۴) یک مدار RC می‌تواند هم به‌عنوان واحد مشتق‌گیر و هم به‌عنوان واحد انتگرال‌گیر عمل کند.

۱۲۷- کدام نوع از لودسل‌ها هم برای اندازه‌گیری نیروهای استاتیکی و هم برای اندازه‌گیری نیروهای دینامیکی کاربرد دارند؟

۱) هیدرولیکی ۲) وسایل نیروی الاستیک ۳) نیوماتیکی ۴) موازنه‌ای

۱۲۸-

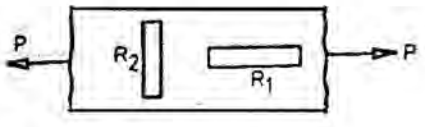

ضریب ارتقای سیگنال برای اندازه‌گیری نیروی p، در شکل زیر چقدر است؟ (υ ضریب پوآسون است.)

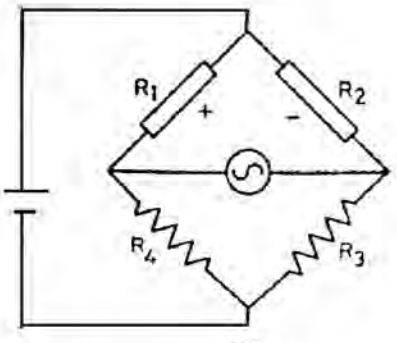

(b)

۱) $1+\upsilon$

۲) ۲

۳) $2(1+\upsilon)$

۴) 2υ

۱۲۹- یک ثبات دارای دقت ۱± درصد انحراف از مقیاس کل ۲۰۰mV است. مقدار انحراف قابل‌پیش‌بینی توسط آن، چند ولت است؟

۱) $\pm\frac{1}{4}$ ۲) ± 1

۳) $\pm\frac{1}{2}$ ۴) ± 2

۱۳۰- در مدار هماهنگ‌کننده سیگنال برای یک LVDT، وظیفه تفکیک‌کننده (demodulator) در کدام مورد آمده است؟

۱) تولید بسامد برای راه‌اندازی LVDT

۲) تقویت کردن ولتاژ خروجی dc علاوه بر تفکیک کردن سیگنال

۳) تولید بسامد برای راه‌اندازی LVDT و تقویت کردن ولتاژ خروجی dc

۴) تبدیل کردن سیگنال خروجی ac از LVDT به یک ولتاژ خروجی آنالوگ dc

۱۳۱- طرز کار دماسنج حجم ثابت، براساس کدام قانون است؟

۱) چارل ۲) بویل

۳) گِی ـ لوساک ۴) معادله حالت

۱۳۲- کدام قانون بنیادین برای اندازه‌گیری دما استفاده می‌شود؟

۱) صفرم ترمودینامیک ۲) اول ترمودینامیک

۳) دوم ترمودینامیک ۴) سوم ترمودینامیک

۱۳۳- یک ترموکوپل دارای کالیبراسیون خطی بین صفر تا $400^\circ C$ با خروجی $20\,mV$ در ماکزیمم دما وقتی اتصال مرجع در دمای صفر درجه سلسیوس است را درنظر بگیرید. مقدار تصحیحی که باید درنظر گرفته شود وقتی دمای اتصال سرد $25^\circ C$ باشد، چند میلی‌ولت است؟

۱) ۲/۲۵ ۲) ۲

۳) ۱/۵ ۴) ۱/۲۵

۱۳۴- طریقه نصب صحیح یک دماسنج الکترومغناطیسی، در کدام مورد آمده است؟

۱) در هر جهتی می‌تواند نصب شود. ۲) به‌صورت عمودی

۳) به‌صورت افقی ۴) در راستای زاویه 45° با افق

۱۳۵- در کدام دبی‌سنج، افت فشار تقریباً ثابت باقی می‌ماند ولی مساحت تغییر می‌کند؟

۱) Pitot tube ۲) Rotameter

۳) Venturimeter ۴) Orifice meter

۱۳۶- برای اندازه‌گیری دبی هوا در یک لوله، یک orifice meter با ضریب $C_d = 0/61$ با یک venturi meter با ضریب $C_d = 0/98$ جایگزین می‌شود که قطر گلویی یکسانی دارند. به ازای یک دبی یکسان، نسبت افت فشار ونتوری به روزنه، در کدام مورد آمده است؟

۱) $\frac{(0/61)^2}{(0/98)^2}$ ۲) $\frac{0/61}{0/98}$

۳) $\frac{0/98}{0/61}$ ۴) $\frac{(0/98)^2}{(0/61)^2}$

۱۳۷- کدام مورد درست است؟

۱) دقت یک مانومتر، تحت‌تأثیر شکل و اندازه لوله‌ها قرار دارد.

۲) در گیج فشار بوردون، قرائت‌های نادرست ممکن است در اثر پس ماند اتفاق بیفتد.

۳) یک مبدل فشار از نوع کرنش‌سنج مقاومتی نمی‌تواند برای اندازه‌گیری فشار دینامیکی به‌کار رود.

۴) یک مبدل فشار پیزو الکتریک، برای اندازه‌گیری هر دو نوع فشار استاتیکی و دینامیکی به‌کار می‌رود.

۱۳۸- کدام مورد، دینامومترهای جذبی را شامل می‌شود؟

۱) جریان گردابی ـ تسمه‌ای ۲) جریان گردابی ـ هیدرولیکی

۳) هیدرولیکی ـ چرخ‌دنده‌ای ۴) ژنراتور الکتریکی ـ تسمه‌ای

۱۳۹- انحراف تدریجی خروجی یک ابزار اندازه‌گیری از مقدار واسنجی (کالیبره‌شده) کدام است؟

۱) خطای نسبی ۲) راندگی ۳) پس ماند ۴) خطای تنظیم

۱۴۰- یک فشارسنج دیافراگمی با استفاده از کرنش‌سنج‌های مقاومتی، دارای خروج پل $0/1\,\frac{mV}{V.kPa}$ و حد اندازه‌گیری فشار $200\,kPa$ است. چنانچه تحریک توصیه‌شده برای مدار پل $12V$ باشد، خروجی مقیاس کامل (Full scale) آن در این مقدار تحریک، چند میلی‌ولت خواهد بود؟

۱) ۱/۲ ۲) ۲/۴

۳) ۱۲۰ ۴) ۲۴۰

مجموعه امتحانی	عنوان دفترچه	کد دفترچه
۱۳۱۹ – مهندسی مکانیک بیوسیستم	دروس اختصاصی	۵۲۴C

شماره سوال	گزینه صحیح	شماره سوال	گزینه صحیح	شماره سوال	گزینه صحیح	شماره سوال	گزینه صحیح	شماره سوال	گزینه صحیح
۱	۲	۳۱	۴	۶۱	۱	۹۱	۴	۱۲۱	۴
۲	۱	۳۲	۲	۶۲	۱	۹۲	۱	۱۲۲	۳
۳	۴	۳۳	۱	۶۳	۴	۹۳	۲	۱۲۳	۳
۴	۳	۳۴	۴	۶۴	۱	۹۴	۳	۱۲۴	۱
۵	۱	۳۵	۲	۶۵	۲	۹۵	۲	۱۲۵	۳
۶	۳	۳۶	۲	۶۶	۱	۹۶	۴	۱۲۶	۴
۷	۴	۳۷	۱	۶۷	۴	۹۷	۳	۱۲۷	۲
۸	۲	۳۸	۳	۶۸	۲	۹۸	۴	۱۲۸	۱
۹	۱	۳۹	۳	۶۹	۱	۹۹	۳	۱۲۹	۴
۱۰	۲	۴۰	۱	۷۰	۱	۱۰۰	۳	۱۳۰	۴
۱۱	۱	۴۱	۳	۷۱	۴	۱۰۱	۲	۱۳۱	۲
۱۲	۳	۴۲	۴	۷۲	۳	۱۰۲	۳	۱۳۲	۱
۱۳	۲	۴۳	۱	۷۳	۲	۱۰۳	۴	۱۳۳	۴
۱۴	۴	۴۴	۴	۷۴	۱	۱۰۴	۳	۱۳۴	۱
۱۵	۲	۴۵	۱	۷۵	۲	۱۰۵	۳	۱۳۵	۲
۱۶	۱	۴۶	۴	۷۶	۱	۱۰۶	۲	۱۳۶	۱
۱۷	۲	۴۷	۲	۷۷	۲	۱۰۷	۳	۱۳۷	۲
۱۸	۳	۴۸	۳	۷۸	۱	۱۰۸	۲	۱۳۸	۲
۱۹	۲	۴۹	۴	۷۹	۳	۱۰۹	۴	۱۳۹	۲
۲۰	۴	۵۰	۳	۸۰	۳	۱۱۰	۴	۱۴۰	۴
۲۱	۱	۵۱	۴	۸۱	۱	۱۱۱	۲		
۲۲	۱	۵۲	۲	۸۲	۱	۱۱۲	۴		
۲۳	۳	۵۳	۳	۸۳	۴	۱۱۳	۱		
۲۴	۳	۵۴	۴	۸۴	۱	۱۱۴	۴		
۲۵	۴	۵۵	۲	۸۵	۴	۱۱۵	۳		
۲۶	۴	۵۶	۴	۸۶	۳	۱۱۶	۲		
۲۷	۱	۵۷	۱	۸۷	۲	۱۱۷	۱		
۲۸	۴	۵۸	۲	۸۸	۲	۱۱۸	۲		
۲۹	۱	۵۹	۴	۸۹	۱	۱۱۹	۳		
۳۰	۱	۶۰	۳	۹۰	۳	۱۲۰	۴		